1.

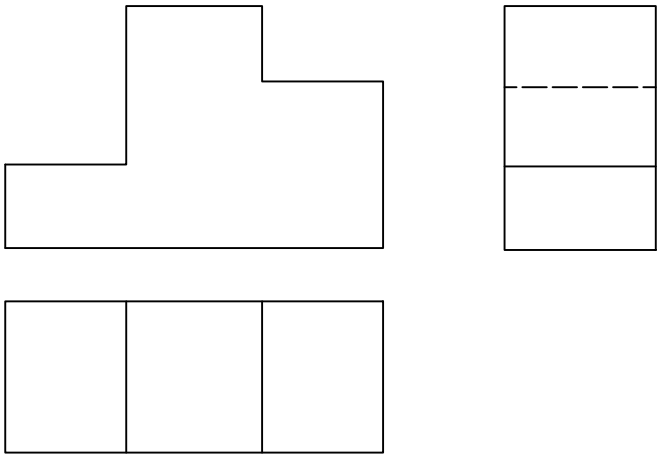

Cote a vista abaixo e responda:

a) Qual o comprimento da peça?
b) Qual a altura da peça?
c) Qual a espessura da peça?

2.

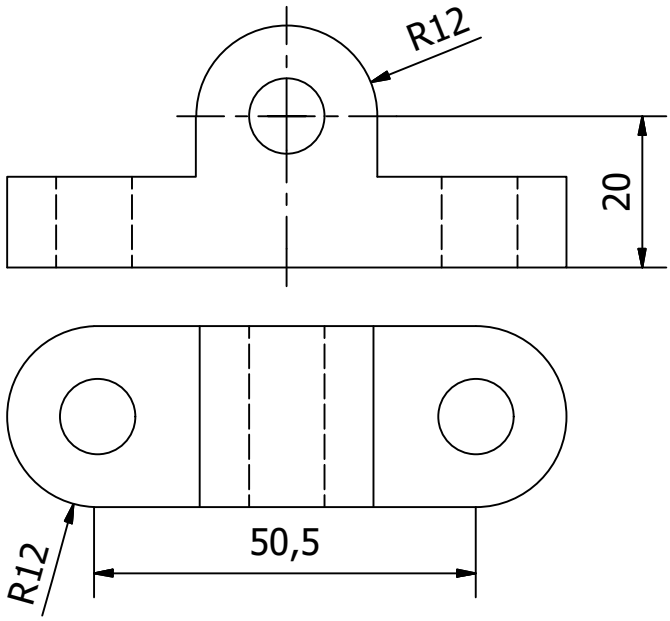

Responda:

a) Qual o comprimento da peça?
b) Qual a altura da peça?
c) Qual a espessura da peça?

3.

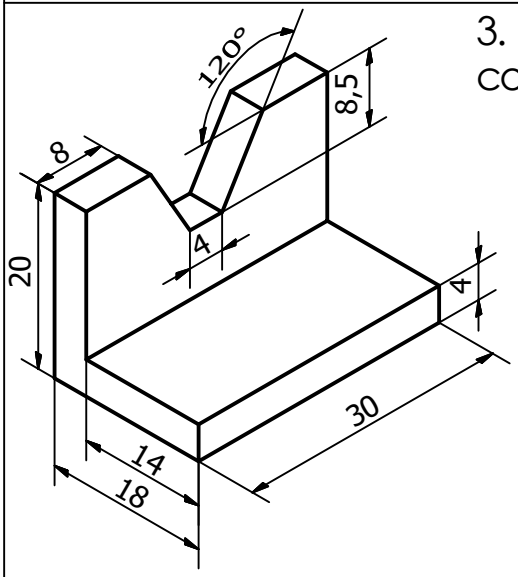

Desenhe as vistas da peça abaixo conforme cotas indicadas:

IFSC				Diedro	
Cotagem 2					
Professor		Data		Unidade	mm
Desenhista				Escala	1:1